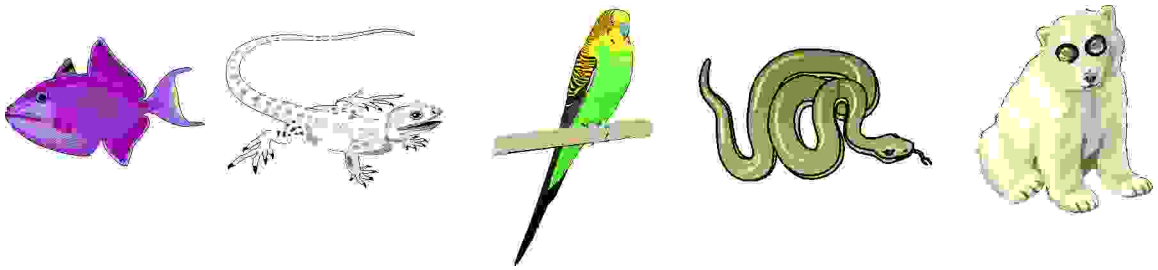

Die Tiere 1 und 4, 2 und 5 sowie 3 und 6 haben etwas gemeinsam. Welches Tier würde an sechster Stelle stehen, wenn die Reihe logisch fortgesetzt werden soll?

Auswahl:

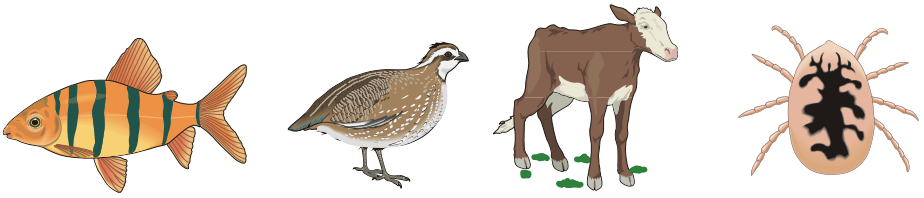

A B C D

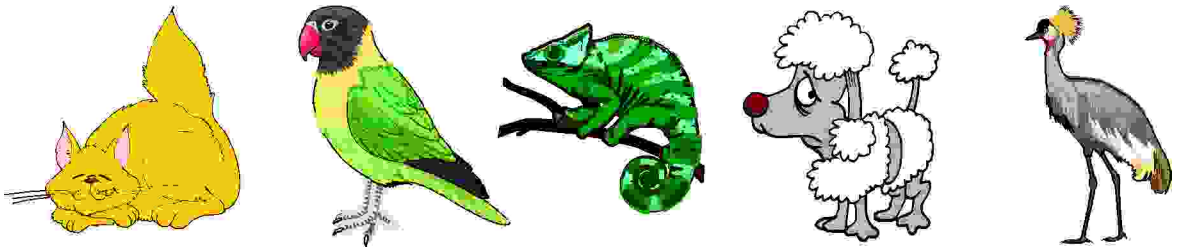

Die Tiere 1 und 4, 2 und 5 sowie 3 und 6 haben etwas gemeinsam. Welches Tier würde an sechster Stelle stehen, wenn die Reihe logisch fortgesetzt werden soll?

Auswahl:

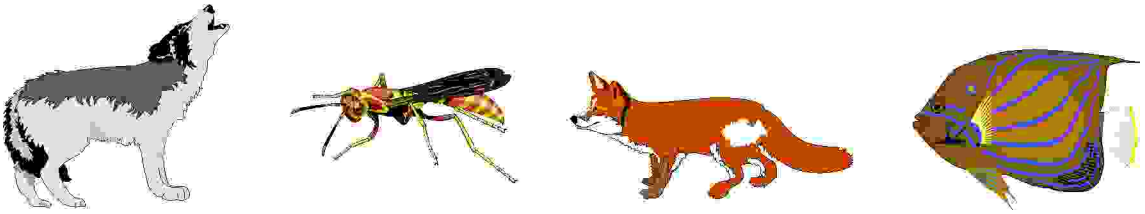

A B C D

Copyright:
idea DschungelParadies Neuenmarkt
Frau Christine Ströhlein
www.dschungelparadies.de

Wenn ein Schmetterling dem Wert 6 entspricht, welchen Wert haben dann die anderen Symbole?

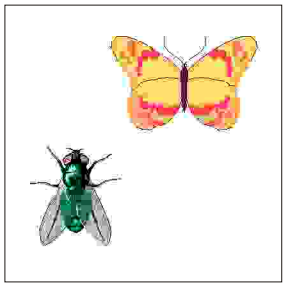
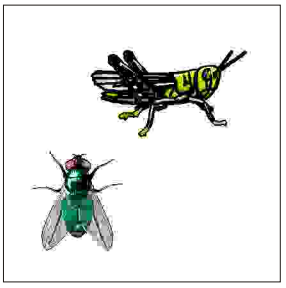
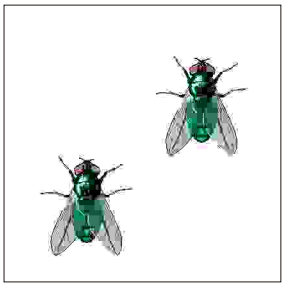

=29

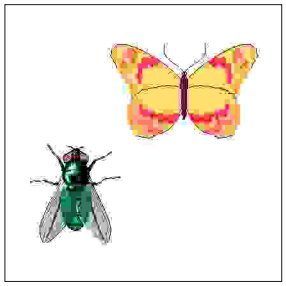
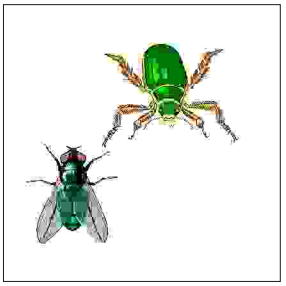
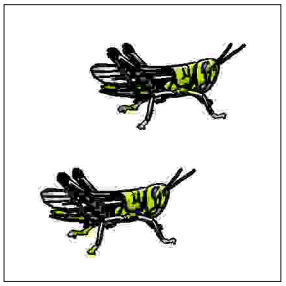

=33

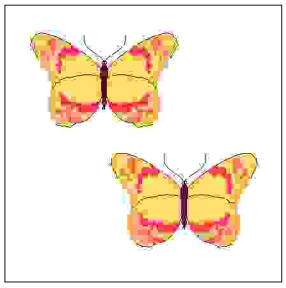
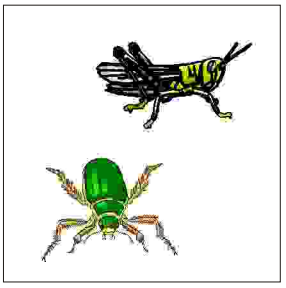
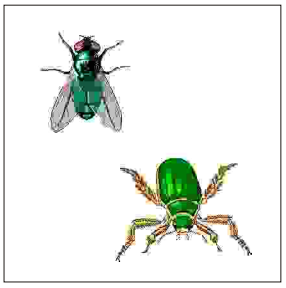

=33

=32

=32

=31

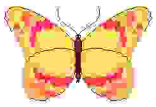
=6

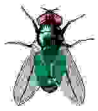
=

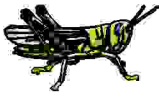
=

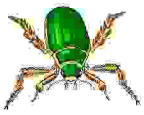
=

Copyright:
idea DschungelParadies Neuenmarkt
Frau Christine Ströhlein
www.dschungelparadies.de